Kterých aut kolem nás projede nejvíce? Černých, červených, modrých nebo zelených?

10				
9				
8				
7				
6				
5				
4				
3				
2				
1				
	Červené 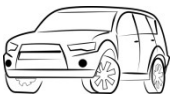	Zelené 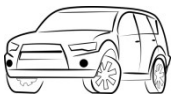	Modré 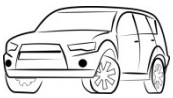	Černé 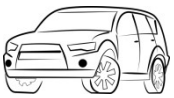

Nejvíce aut mělo barvu _____ . 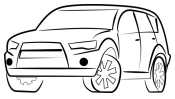