Které číslo padne na kostce nejčastěji?

10						
9						
8						
7						
6						
5						
4						
3						
2						
1						
	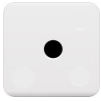	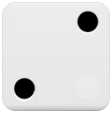	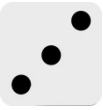	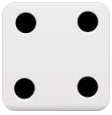	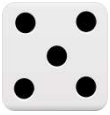	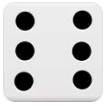

Nejčastěji padlo na kostce číslo _____ .